Gegenstände sind …

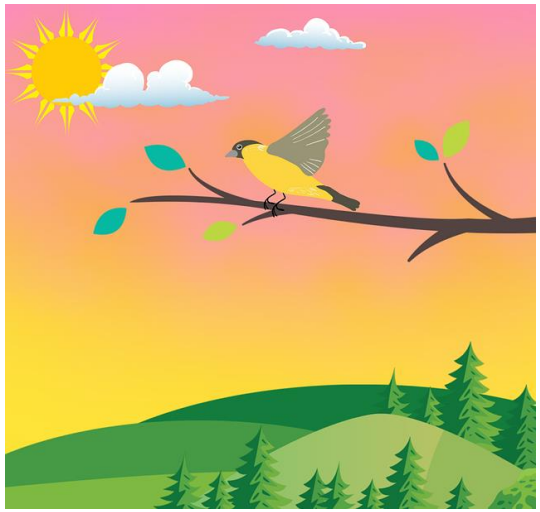	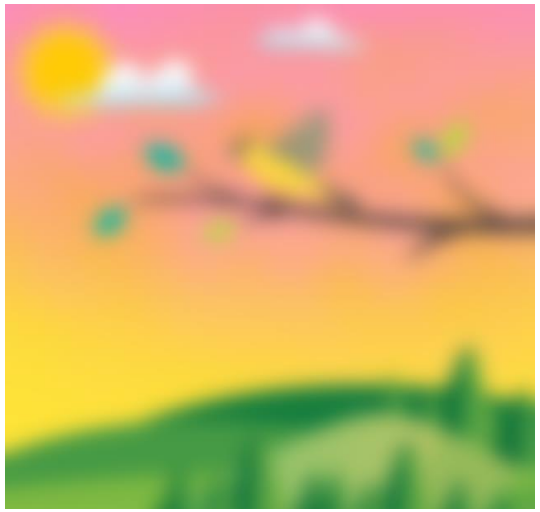	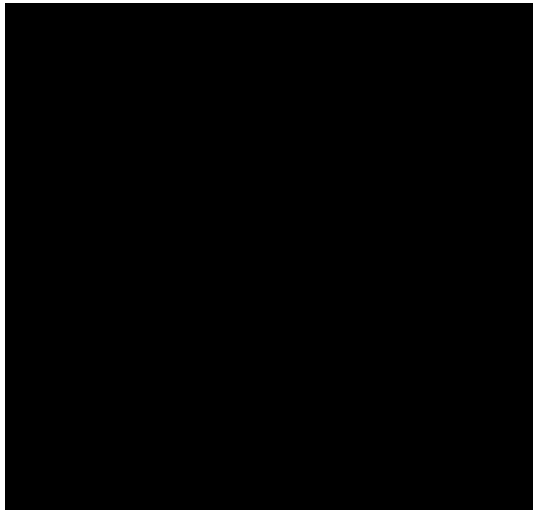
lichtdurchlässig	**lichtdurchlässig**	**lichtundurchlässig**
durchsichtig	durchscheinend	

Schneide die drei Karten entlang der strichlierten Linie aus.

Bildquelle: www.pixabay.com

EUROPEAN UNION
Interreg Austria-Hungary
European Union – European Regional Development Fund
CODES AT-HU